

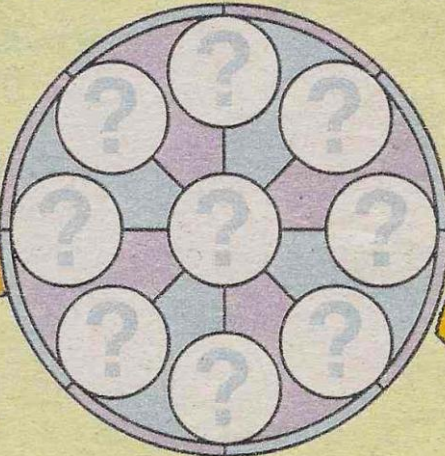


PROBLEMAS MANIPULATIVOS

CÍRCULO MÁGICO

Coloca los números del rectángulo rojo dentro del círculo mágico de forma que al sumar cada uno de sus radios el resultado sea siempre 27.

5	6	7
8	9	10
11	12	
	13	



Pequeño País, 28 de agosto de 1988