Paradoja rectángulo de Langman (III)

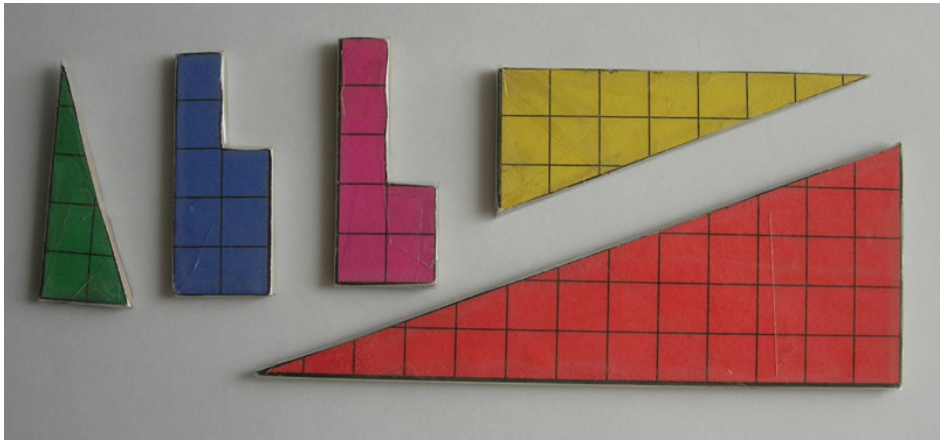

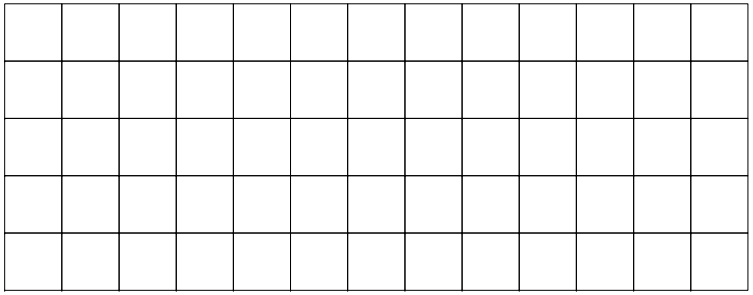

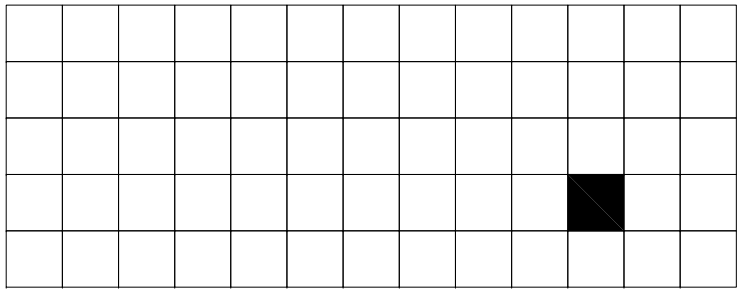

Con estas piezas, usándolas todas, podemos construir:

Primer enigma: un rectángulo de 65 cuadros (5 x 13).

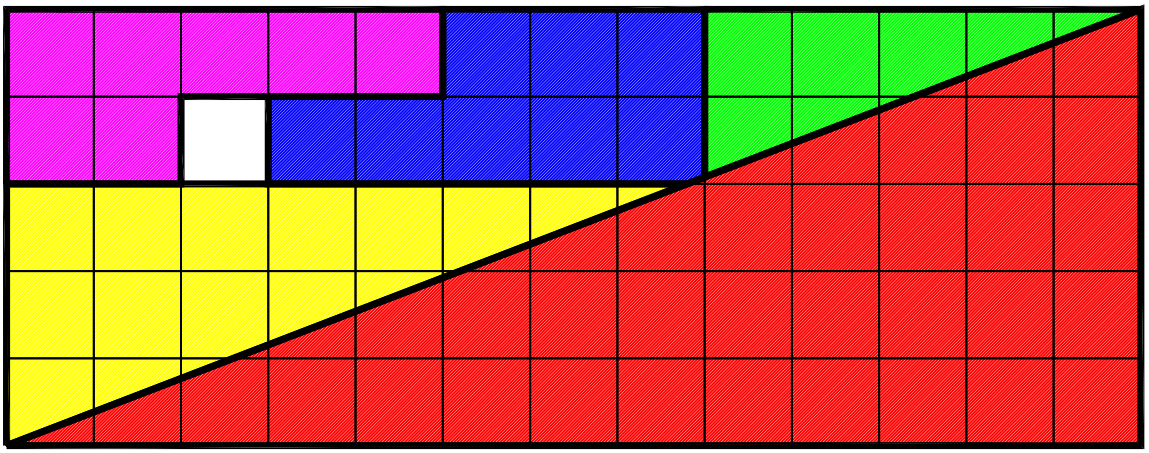

Segundo enigma: un rectángulo de 64 cuadros (5 x 13 - 1).